1. इनमें से कौनसा संकेत स्व-परिणामित्र स्टार्टर (*Auto-transformer starter*) को प्रदर्शित करता है?

Imp

(A) 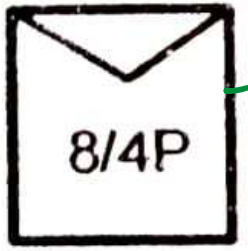

धूव परिवर्तन स्टार्टर

(B) 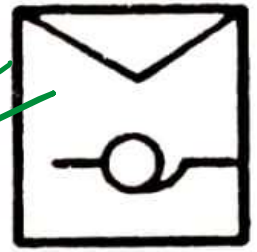

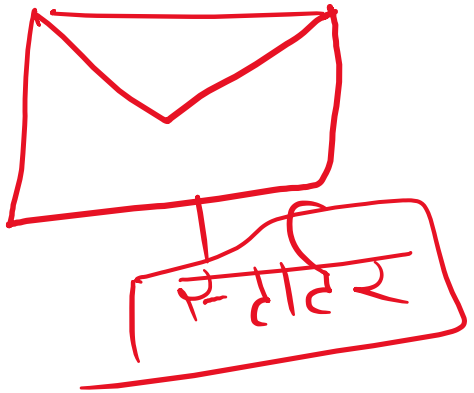

(C) 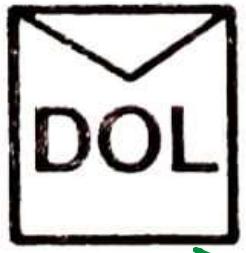

डायरेक्ट ऑनलाइन स्टार्टर

(D) 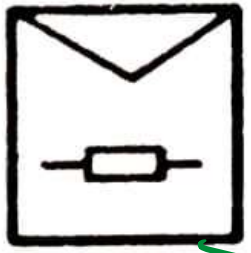

धारा नियन्त्रण (रिओस्टेटीक) स्टार्टर

2. निम्न में से प्रोजैक्टर का चिन्ह पहचानिए।

(A) 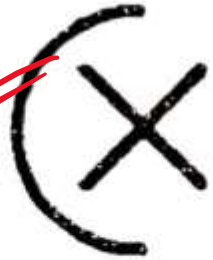

प्रोजैक्टर

(B) 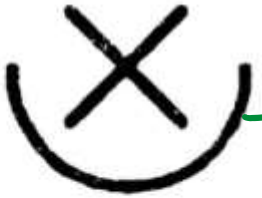

बल्ब हैड लैम्प

(C) 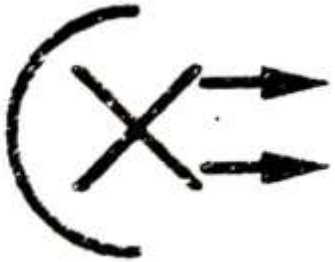

स्पॉट लाइट

(D) 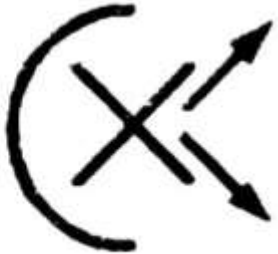

फ्लड लाइट

3. एक फैक्ट्री के तारकरण में एक माध्यमिक कुंजी *(Intermediate Switch)* का उपयोग किया गया है, संकेत पहचानिए।

(A) 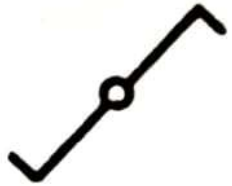

(B) 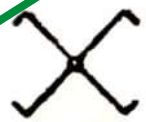

(C) 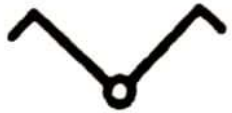

(D) 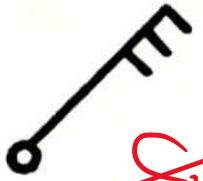

द्विध्रुव स्विच

मल्टी पोजिशन स्विच

बन्द के स्थिति तीन पोल

4. एक भवन वायरिंग में एक आपातकालीन लैम्प लगाया गया है, संकेत पहचानिए।

(A) 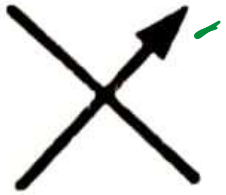 - फायर बैटरी सप्लाई लैम्प

(B) 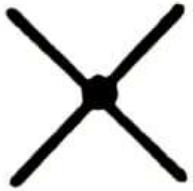 - पैडिल लैम्प

(C) 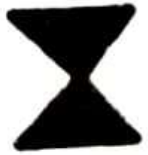

(D) 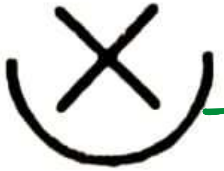 - फ्लैश हैड लैम्प

5. निम्न में से कौनसा पंखे का संकेत नहीं है।

(A) 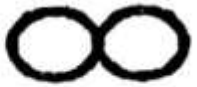 - सिलिंग फैन

(B) 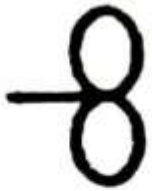 - ब्रैकेट फैन

(C) 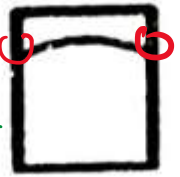 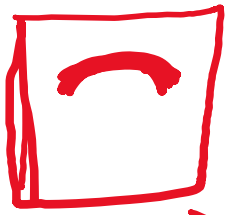

पंखे का रेगुलेटर

(D) 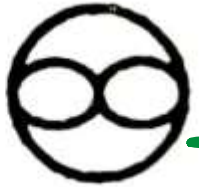 - एग्जॉस्ट फैन

6. एक औद्योगिक इकाई के तारकरण में मुख्य फ्यूज पट पर स्विच भी लगाए गए हैं। इनमें से कौन सा संकेत दर्शाने के लिए उचित रहेगा।

(A) 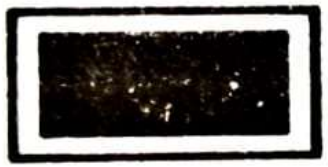

मेन फ्यूज बोर्ड बिना स्विच के

(B) 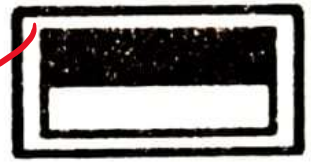

मेन फ्यूज बोर्ड

(C) 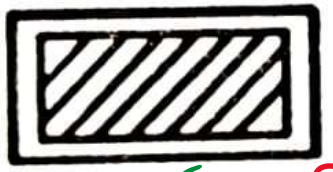

डिस्ट्रीब्यूशन फ्यूज बिना स्विच के

(D) 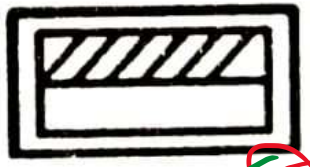

डिस्ट्रीब्यूशन फ्यूज स्विच के साथ

7.

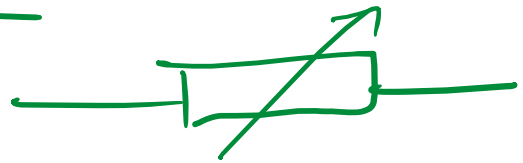

एक विद्युत परिपथ में धारा को परिवर्तित करने के लिए प्रतिरोध लगाया जाता है। एक चल सम्पर्क के साथ लगातार परिवर्तनशील प्रतिरोध का संकेत पहचानिए।

सामान्य

परिवर्तनशील

(A)

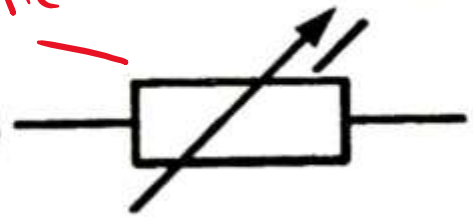

(B)

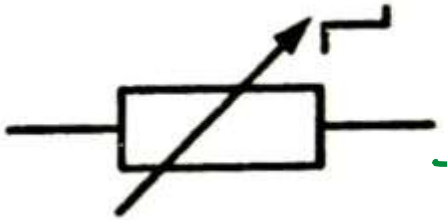

स्टैप में परिवर्तन प्रतिरोध

(C)

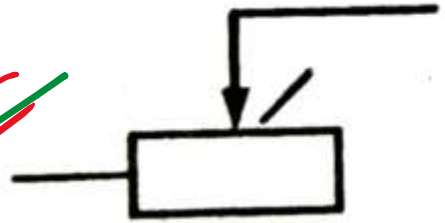

मूविंग कॉन्टैक्ट के साथ

(D)

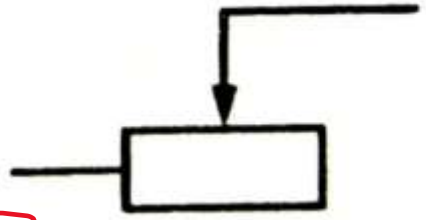

सामान्य

8. एक औद्योगिक इकाई के तारकरण में, विद्युत वायरिंग (कन्ड्यूट) के ऊपर की ओर जाने का संकेत पहचानिए।

(A) 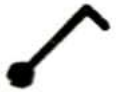

(B) 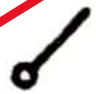

(C) 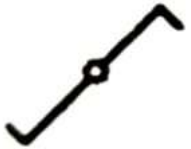

(D) 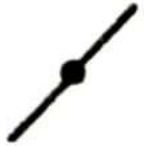

ऊपर की ओर = 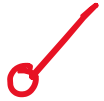

नीचे की ओर = 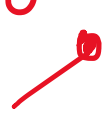

9. मापन उपयन्त्रों के संकेतों में से चल कुण्डलीमापी (*Moving Coil Meter*) उपयन्त्र के संकेत को पहचानिए।

(A) 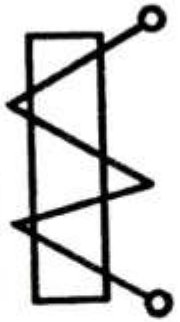

(B) 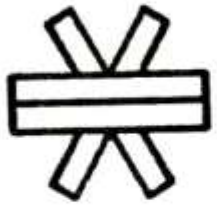

(C) 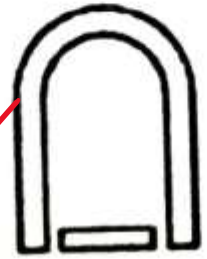

(D) 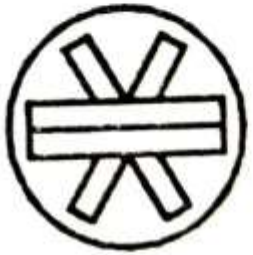

13.

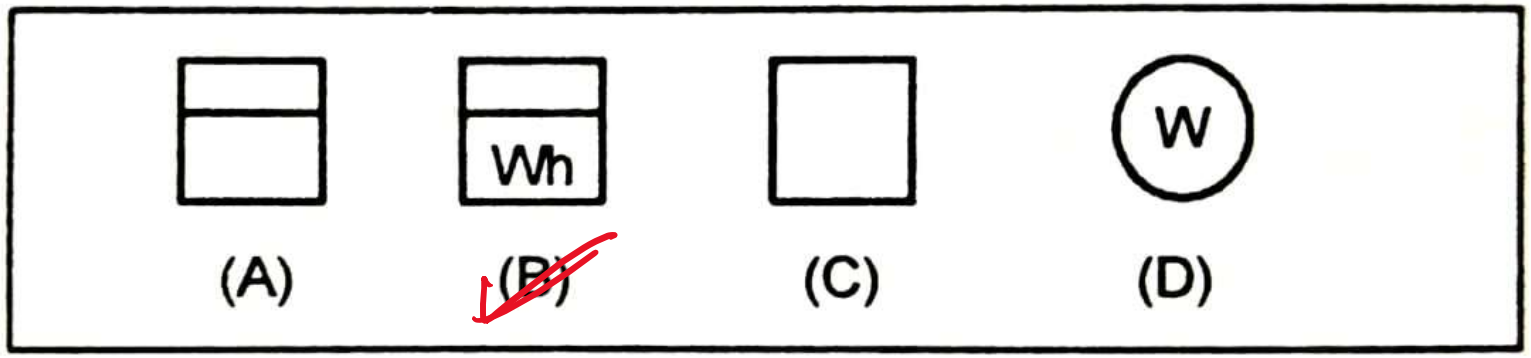

इंटर गेटिंग सर्किट का प्रतीक निम्न में से कौन सा है?

14. हीटर के लिए सही BIS प्रतीक क्या हैं?

(A) 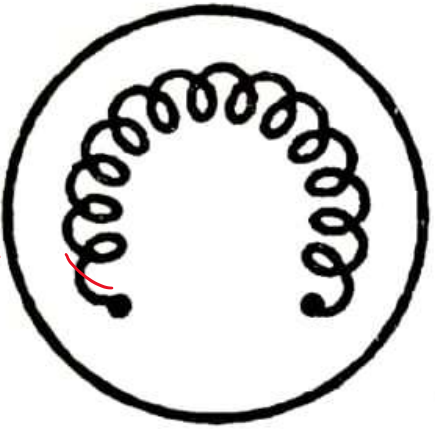

(B) 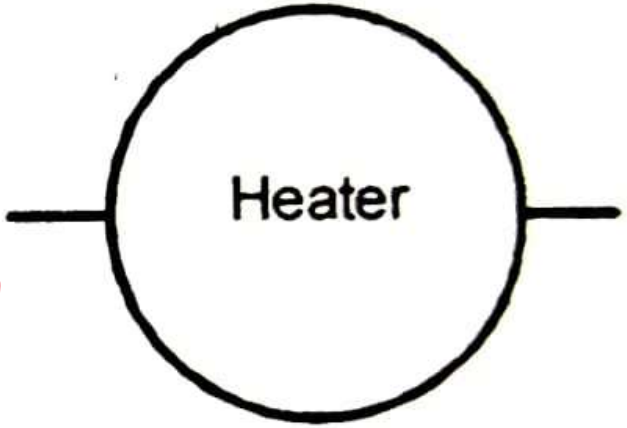

(C) 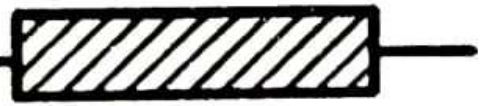

(D) 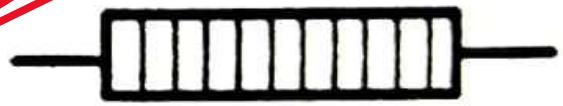

15.

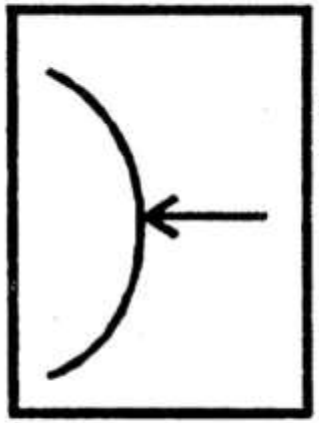

दर्शाए गए चित्र में ISI प्रतीक किसे प्रदर्शित करता हैं?

(A) कम्युटेटर पर ब्रुश

(B) प्लग तथा सॉकेट

(C) स्लिप रिंग पर ब्रुश

(D) स्विच के साथ सॉकेट

17. परिपथ में उपयोग होने वाले सॉकेट निर्गम-16A का ISI प्रतीक कौन-सा हैं?

(A) 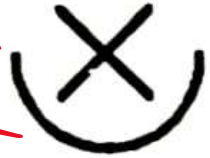

(B) 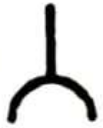

(C) 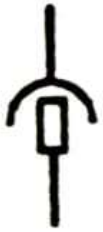

(D) 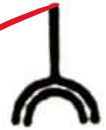

18. परिपथ वियोजक का BIS प्रतीक निम्न में से कौनसा हैं?

(A) 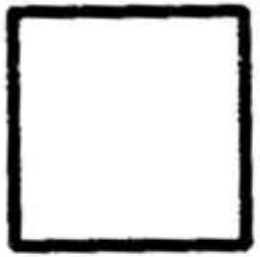

(B) 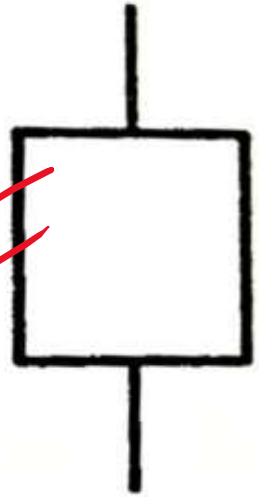

(C) 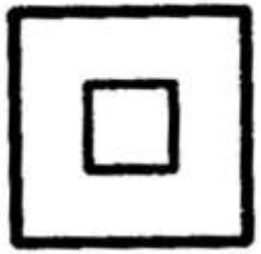

(D) 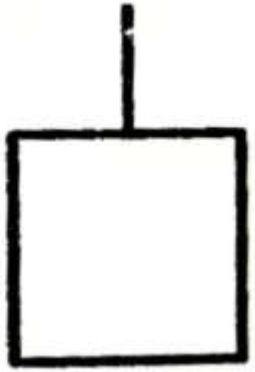

20.

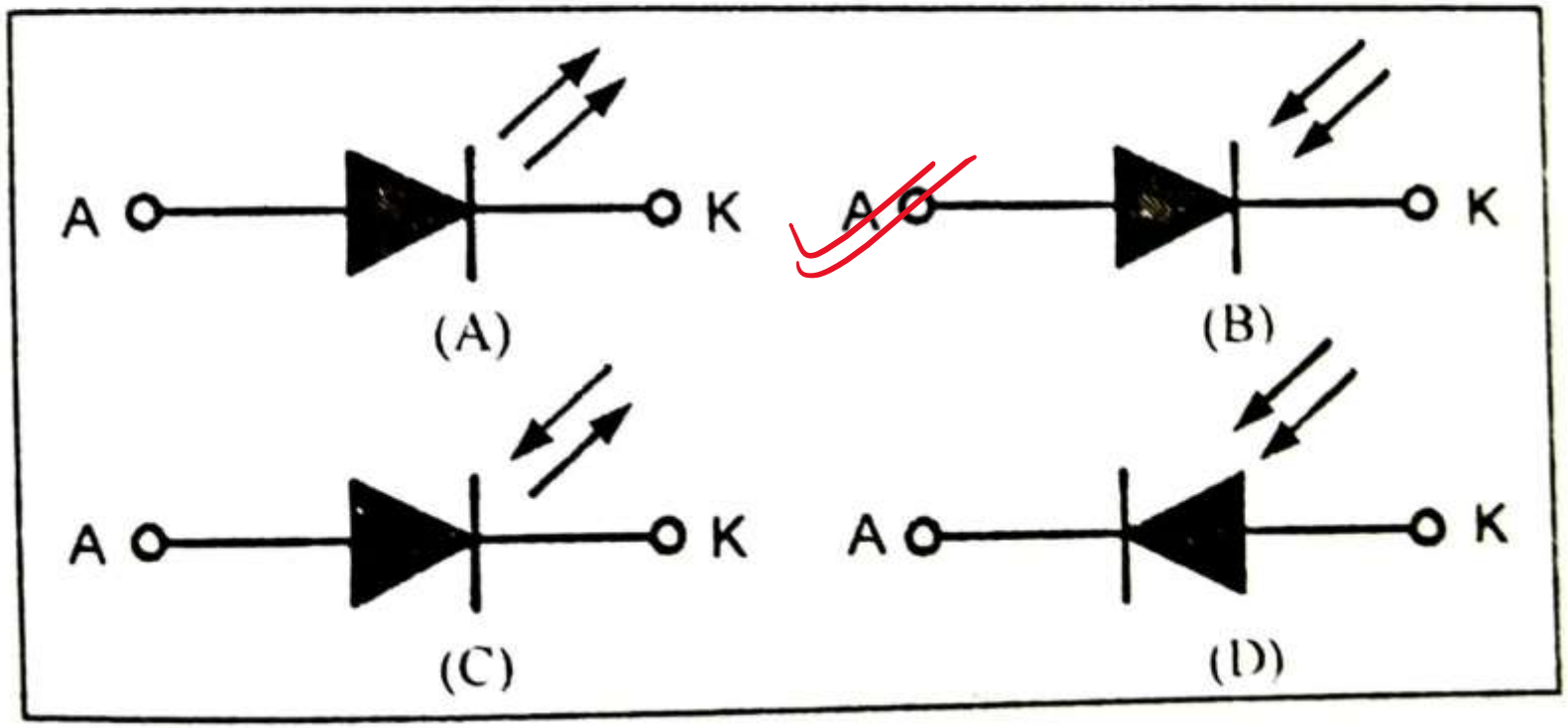

फोटो डायोड का ISI चिन्ह क्या है ?

21.

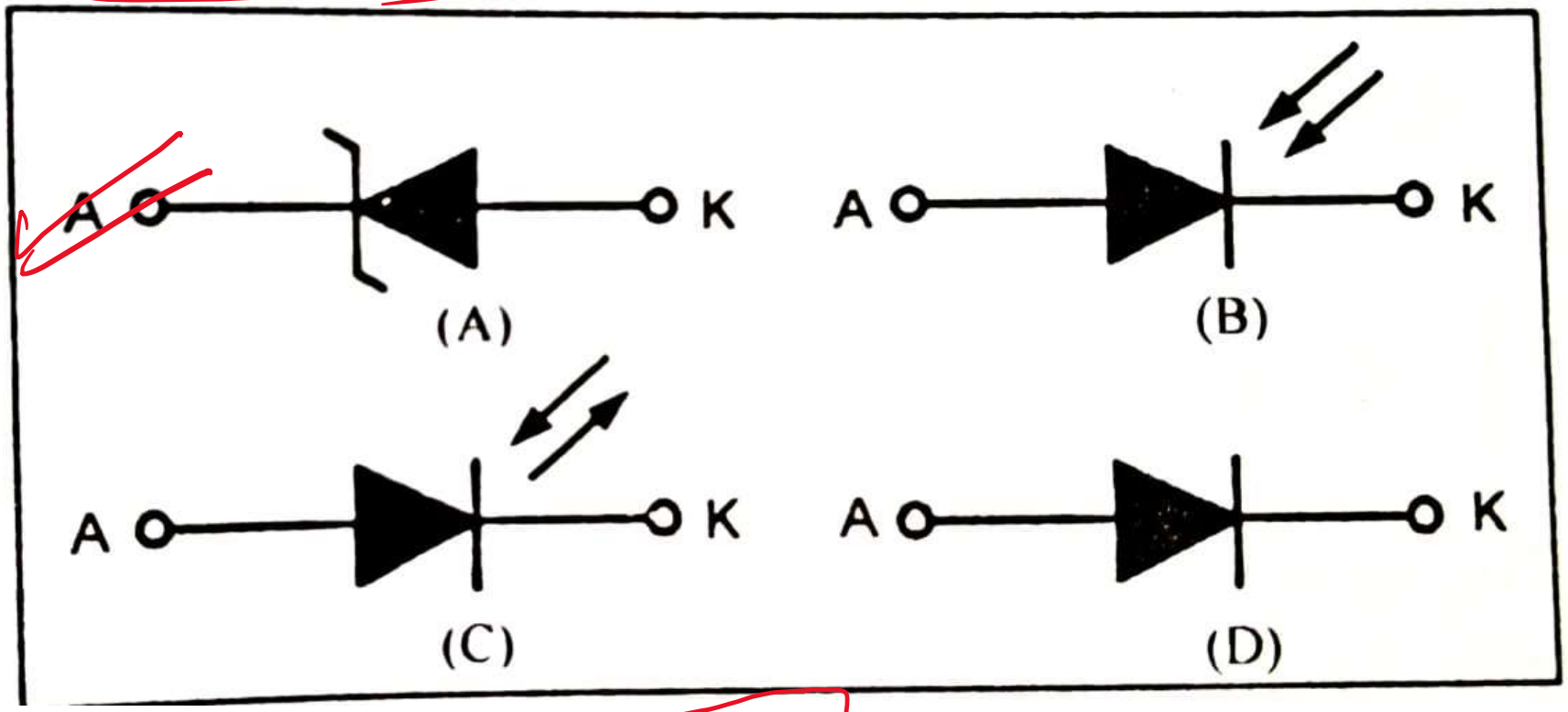

जीनर डायोड के लिए निम्न में से कौन सा ISI चिन्ह है ?

ravish_saini83